DOT SITUATION

1.

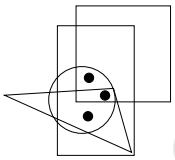

In each of the following questions, one question figure and four answer figures are given. One or two or three points are located in the question figure. Select the answer figure in which the same condition(s) on the placement of the point(s) are satisfied as in the question figure.

निम्नलिखित प्रत्येक प्रश्न में एक प्रश्न आकृति और चार उत्तर आकृतियाँ दी गई है। प्रश्न आकृति में एक या दो या तीन बिन्दु स्थित है। उस उत्तर आकृति को चुनिए, जिसमें बिन्दु/बिन्दुओं को रखने पर वही प्रतिबंध पूरा हो जाए, जैसा कि प्रश्न आकृति में है।

(a) 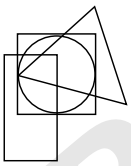

(b) 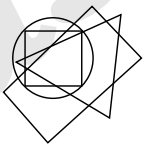

(c) 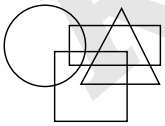

(d) 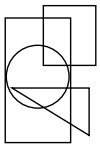

2.

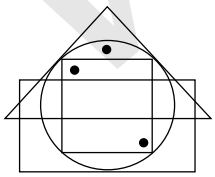

In each of the following questions, one question figure and four answer figures are given. One or two or three points are located in the question figure. Select the answer figure in which the same condition(s) on the placement of the point(s) are satisfied as in the question figure.

निम्नलिखित प्रत्येक प्रश्न में एक प्रश्न आकृति और चार उत्तर आकृतियाँ दी गई है। प्रश्न आकृति में एक या दो या तीन बिन्दु स्थित है। उस उत्तर आकृति को चुनिए, जिसमें बिन्दु/बिन्दुओं को रखने पर वही प्रतिबंध पूरा हो जाए, जैसा कि प्रश्न आकृति में है।

(a) 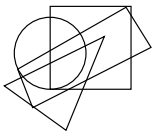

(b) 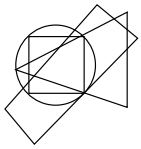

(c) 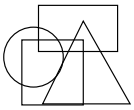

(d) 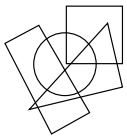

3.

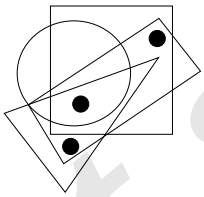

In each of the following questions, one question figure and four answer figures are given. One or two or three points are located in the question figure. Select the answer figure in which the same condition(s) on the placement of the point(s) are satisfied as in the question figure.

निम्नलिखित प्रत्येक प्रश्न में एक प्रश्न आकृति और चार उत्तर आकृतियाँ दी गई है। प्रश्न आकृति में एक या दो या तीन बिन्दु स्थित है। उस उत्तर आकृति को चुनिए, जिसमें बिन्दु/बिन्दुओं को रखने पर वही प्रतिबंध पूरा हो जाए, जैसा कि प्रश्न आकृति में है।

(a) 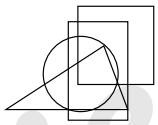

(b) 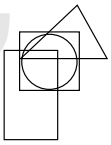

(c) 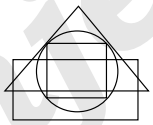

(d) 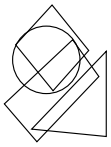

4.

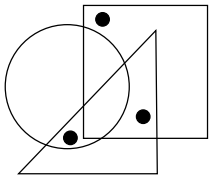

In each of the following questions, one question figure and four answer figures are given. One or two or three points are located in the question figure. Select the answer figure in which the same condition(s) on the placement of the point(s) are satisfied as in the question figure.

निम्नलिखित प्रत्येक प्रश्न में एक प्रश्न आकृति और चार उत्तर आकृतियाँ दी गई है। प्रश्न आकृति में एक या दो या तीन बिन्दु स्थित है। उस उत्तर आकृति को चुनिए, जिसमें बिन्दु/बिन्दुओं को रखने पर वही प्रतिबंध पूरा हो जाए, जैसा कि प्रश्न आकृति में है।

(a) 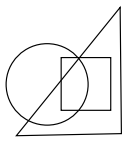

(b) 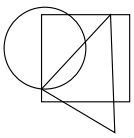

(c) 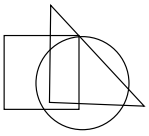

(d) 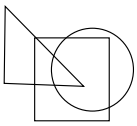

Redsoning by Vikramjeet sir

5.

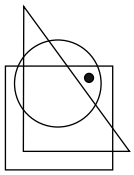

In each of the following questions, one question figure and four answer figures are given. One or two or three points are located in the question figure. Select the answer figure in which the same condition(s) on the placement of the point(s) are satisfied as in the question figure.

निम्नलिखित प्रत्येक प्रश्न में एक प्रश्न आकृति और चार उत्तर आकृतियाँ दी गई है। प्रश्न आकृति में एक या दो या तीन बिन्दु स्थित है। उस उत्तर आकृति को चुनिए, जिसमें बिन्दु/बिन्दुओं को रखने पर वही प्रतिबंध पूरा हो जाए, जैसा कि प्रश्न आकृति में है।

(a) 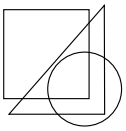

(b) 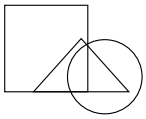

(c) 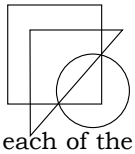

(d) 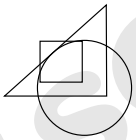

6.

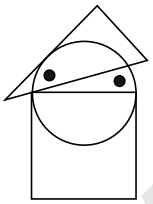

In each of the following questions, one question figure and four answer figures are given. One or two or three points are located in the question figure. Select the answer figure in which the same condition(s) on the placement of the point(s) are satisfied as in the question figure.

निम्नलिखित प्रत्येक प्रश्न में एक प्रश्न आकृति और चार उत्तर आकृतियाँ दी गई है। प्रश्न आकृति में एक या दो या तीन बिन्दु स्थित है। उस उत्तर आकृति को चुनिए, जिसमें बिन्दु/बिन्दुओं को रखने पर वही प्रतिबंध पूरा हो जाए, जैसा कि प्रश्न आकृति में है।

(a) 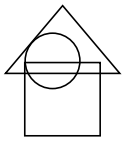

(b) 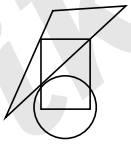

(c) 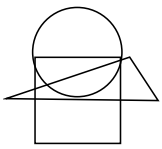

(d) 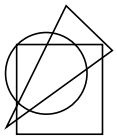

7.

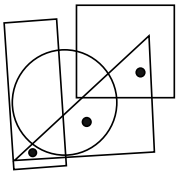

In each of the following questions, one question figure and four answer figures are given. One or two or three points are located in the question figure. Select the answer figure in which the same condition(s) on the placement of the point(s) are satisfied as in the question figure.

निम्नलिखित प्रत्येक प्रश्न में एक प्रश्न आकृति और चार उत्तर आकृतियाँ दी गई है। प्रश्न आकृति में एक या दो या तीन बिन्दु स्थित है। उस उत्तर आकृति को चुनिए, जिसमें बिन्दु/बिन्दुओं को रखने पर वही प्रतिबंध पूरा हो जाए, जैसा कि प्रश्न आकृति में है।

(a) 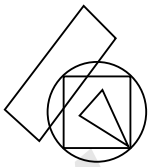

(b) 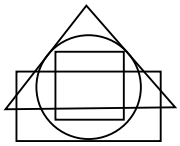

(c) 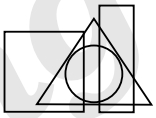

(d) 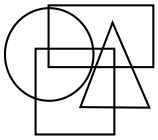

8.

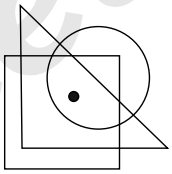

In each of the following questions, one question figure and four answer figures are given. One or two or three points are located in the question figure. Select the answer figure in which the same condition(s) on the placement of the point(s) are satisfied as in the question figure.

निम्नलिखित प्रत्येक प्रश्न में एक प्रश्न आकृति और चार उत्तर आकृतियाँ दी गई है। प्रश्न आकृति में एक या दो या तीन बिन्दु स्थित है। उस उत्तर आकृति को चुनिए, जिसमें बिन्दु/बिन्दुओं को रखने पर वही प्रतिबंध पूरा हो जाए, जैसा कि प्रश्न आकृति में है।

(a) 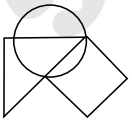

(b) 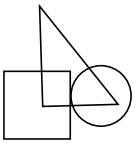

(c) 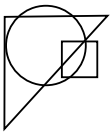

(d) 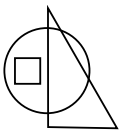

9.

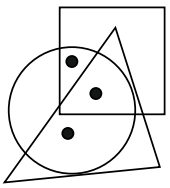

In each of the following questions, one question figure and four answer figures are given. One or two or three points are located in the question figure. Select the answer figure in which the same condition(s) on the placement of the point(s) are satisfied as in the question figure.

निम्नलिखित प्रत्येक प्रश्न में एक प्रश्न आकृति और चार उत्तर आकृतियाँ दी गई है। प्रश्न आकृति में एक या दो या तीन बिन्दु स्थित है। उस उत्तर आकृति को चुनिए, जिसमें बिन्दु/बिन्दुओं को रखने पर वही प्रतिबंध पूरा हो जाए, जैसा कि प्रश्न आकृति में है।

Reasoning by Vikramjeet Sir

(a) 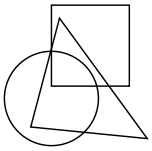

(b) 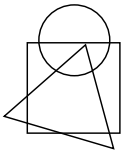

(c) 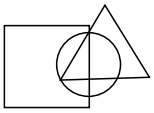

(d) 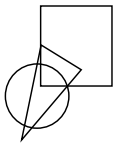

10.

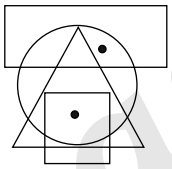

In each of the following questions, one question figure and four answer figures are given. One or two or three points are located in the question figure. Select the answer figure in which the same condition(s) on the placement of the point(s) are satisfied as in the question figure.

निम्नलिखित प्रत्येक प्रश्न में एक प्रश्न आकृति और चार उत्तर आकृतियाँ दी गई है। प्रश्न आकृति में एक या दो या तीन बिन्दु स्थित है। उस उत्तर आकृति को चुनिए, जिसमें बिन्दु/बिन्दुओं को रखने पर वही प्रतिबंध पूरा हो जाए, जैसा कि प्रश्न आकृति में है।

(a) 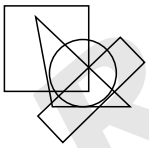

(b) 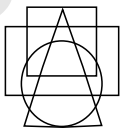

(c) 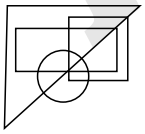

(d) 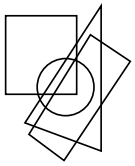

11.

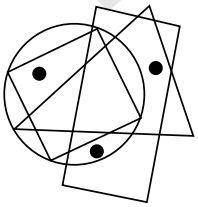

In each of the following questions, one question figure and four answer figures are given. One or two or three points are located in the question figure. Select the answer figure in which the same condition(s) on the placement of the point(s) are satisfied as in the question figure.

निम्नलिखित प्रत्येक प्रश्न में एक प्रश्न आकृति और चार उत्तर आकृतियाँ दी गई है। प्रश्न आकृति में एक या दो या तीन बिन्दु स्थित है। उस उत्तर आकृति को चुनिए, जिसमें बिन्दु/बिन्दुओं को रखने पर वही प्रतिबंध पूरा हो जाए, जैसा कि प्रश्न आकृति में है।

(a) 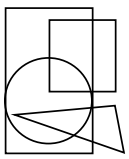

(b) 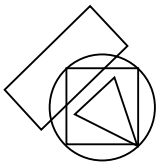

(c) 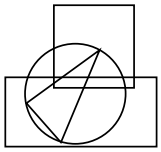

(d) 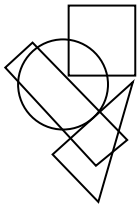

12.

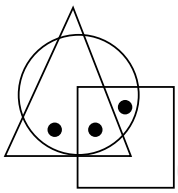

In each of the following questions, one question figure and four answer figures are given. One or two or three points are located in the question figure. Select the answer figure in which the same condition(s) on the placement of the point(s) are satisfied as in the question figure.

निम्नलिखित प्रत्येक प्रश्न में एक प्रश्न आकृति और चार उत्तर आकृतियाँ दी गई है। प्रश्न आकृति में एक या दो या तीन बिन्दु स्थित है। उस उत्तर आकृति को चुनिए, जिसमें बिन्दु/बिन्दुओं को रखने पर वही प्रतिबंध पूरा हो जाए, जैसा कि प्रश्न आकृति में है।

(a) 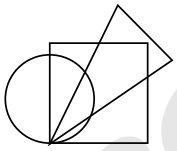

(b) 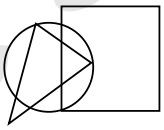

(c) 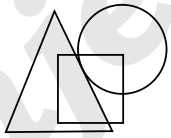

(d) 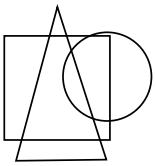

13.

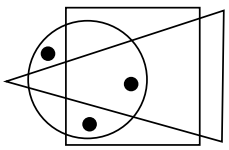

In each of the following questions, one question figure and four answer figures are given. One or two or three points are located in the question figure. Select the answer figure in which the same condition(s) on the placement of the point(s) are satisfied as in the question figure.

निम्नलिखित प्रत्येक प्रश्न में एक प्रश्न आकृति और चार उत्तर आकृतियाँ दी गई है। प्रश्न आकृति में एक या दो या तीन बिन्दु स्थित है। उस उत्तर आकृति को चुनिए, जिसमें बिन्दु/बिन्दुओं को रखने पर वही प्रतिबंध पूरा हो जाए, जैसा कि प्रश्न आकृति में है।

(a) 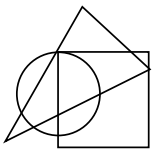

(b) 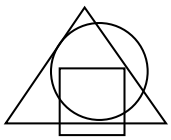

(c) 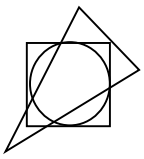

(d) 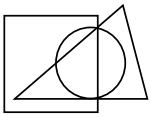

Reasoning by Vikramjeet sir

14.

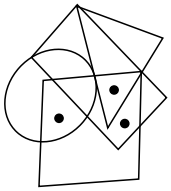

In each of the following questions, one question figure and four answer figures are given. One or two or three points are located in the question figure. Select the answer figure in which the same condition(s) on the placement of the point(s) are satisfied as in the question figure.

निम्नलिखित प्रत्येक प्रश्न में एक प्रश्न आकृति और चार उत्तर आकृतियाँ दी गई है। प्रश्न आकृति में एक या दो या तीन बिन्दु स्थित है। उस उत्तर आकृति को चुनिए, जिसमें बिन्दु/बिन्दुओं को रखने पर वही प्रतिबंध पूरा हो जाए, जैसा कि प्रश्न आकृति में है।

(a) 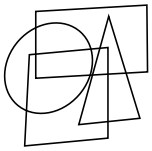

(b) 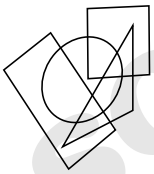

(c) 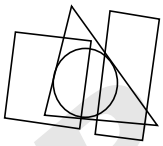

(d) 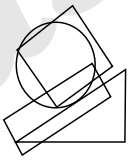

15.

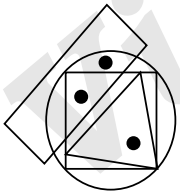

In each of the following questions, one question figure and four answer figures are given. One or two or three points are located in the question figure. Select the answer figure in which the same condition(s) on the placement of the point(s) are satisfied as in the question figure.

निम्नलिखित प्रत्येक प्रश्न में एक प्रश्न आकृति और चार उत्तर आकृतियाँ दी गई है। प्रश्न आकृति में एक या दो या तीन बिन्दु स्थित है। उस उत्तर आकृति को चुनिए, जिसमें बिन्दु/बिन्दुओं को रखने पर वही प्रतिबंध पूरा हो जाए, जैसा कि प्रश्न आकृति में है।

(a) 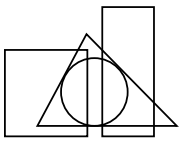

(b) 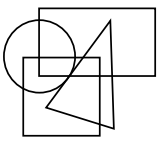

(c) 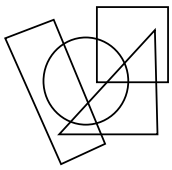

(d) 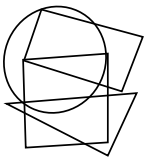

16.

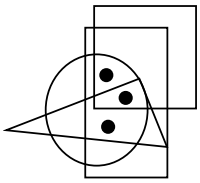

In each of the following questions, one question figure and four answer figures are given. One or two or three points are located in the question figure. Select the answer figure in which the same condition(s) on the placement of the point(s) are satisfied as in the question figure.

निम्नलिखित प्रत्येक प्रश्न में एक प्रश्न आकृति और चार उत्तर आकृतियाँ दी गई है। प्रश्न आकृति में एक या दो या तीन बिन्दु स्थित है। उस उत्तर आकृति को चुनिए, जिसमें बिन्दु/बिन्दुओं को रखने पर वही प्रतिबंध पूरा हो जाए, जैसा कि प्रश्न आकृति में है।

(a) 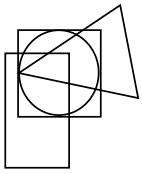

(b) 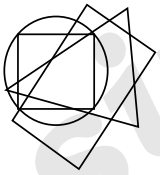

(c) 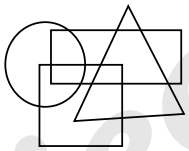

(d) 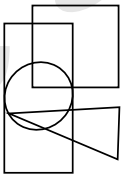

17.

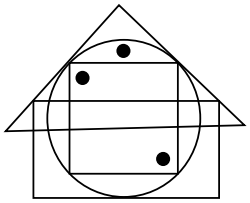

In each of the following questions, one question figure and four answer figures are given. One or two or three points are located in the question figure. Select the answer figure in which the same condition(s) on the placement of the point(s) are satisfied as in the question figure.

निम्नलिखित प्रत्येक प्रश्न में एक प्रश्न आकृति और चार उत्तर आकृतियाँ दी गई है। प्रश्न आकृति में एक या दो या तीन बिन्दु स्थित है। उस उत्तर आकृति को चुनिए, जिसमें बिन्दु/बिन्दुओं को रखने पर वही प्रतिबंध पूरा हो जाए, जैसा कि प्रश्न आकृति में है।

(a) 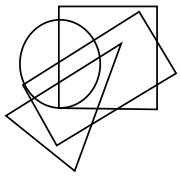

(b) 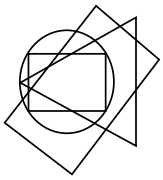

(c) 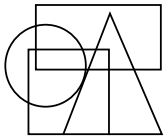

(d) 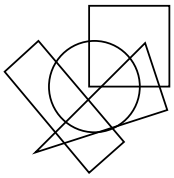

Reasoning by Vikramjeet sir

18.

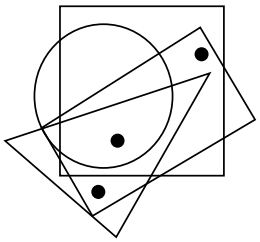

In each of the following questions, one question figure and four answer figures are given. One or two or three points are located in the question figure. Select the answer figure in which the same condition(s) on the placement of the point(s) are satisfied as in the question figure.

निम्नलिखित प्रत्येक प्रश्न में एक प्रश्न आकृति और चार उत्तर आकृतियाँ दी गई है। प्रश्न आकृति में एक या दो या तीन बिन्दु स्थित है। उस उत्तर आकृति को चुनिए, जिसमें बिन्दु/बिन्दुओं को रखने पर वही प्रतिबंध पूरा हो जाए, जैसा कि प्रश्न आकृति में है।

(a) 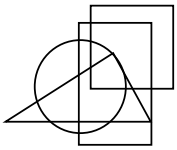

(b) 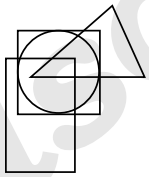

(c) 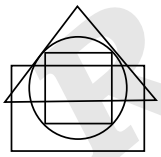

(d) 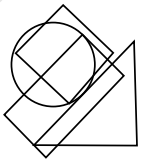

20.

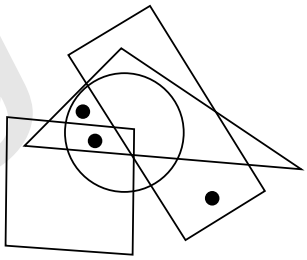

In each of the following questions, one question figure and four answer figures are given. One or two or three points are located in the question figure. Select the answer figure in which the same condition(s) on the placement of the point(s) are satisfied as in the question figure.

निम्नलिखित प्रत्येक प्रश्न में एक प्रश्न आकृति और चार उत्तर आकृतियाँ दी गई है। प्रश्न आकृति में एक या दो या तीन बिन्दु स्थित है। उस उत्तर आकृति को चुनिए, जिसमें बिन्दु/बिन्दुओं को रखने पर वही प्रतिबंध पूरा हो जाए, जैसा कि प्रश्न आकृति में है।

(a) 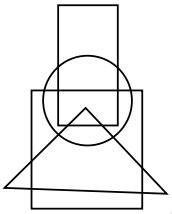

(b) 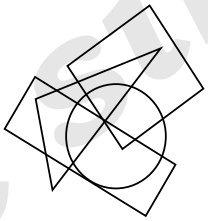

(c) 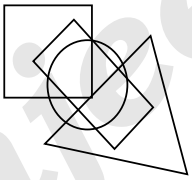

(d) 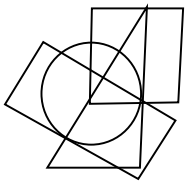

Answer-Key

1. (b)	**2.** (b)	**3.** (a)	**4.** (c)	**5.** (c)	**6.** (d)	**7.** (c)	**8.** (c)	**9.** (c)	**10.** (a)
11. (b)	**12.** (b)	**13.** (a)	**14.** (a)	**15.** (d)	**16.** (b)	**17.** (b)	**18.** (a)	**19.** (d)	**20.** (b)

Reasoning by Vikramjeet sir